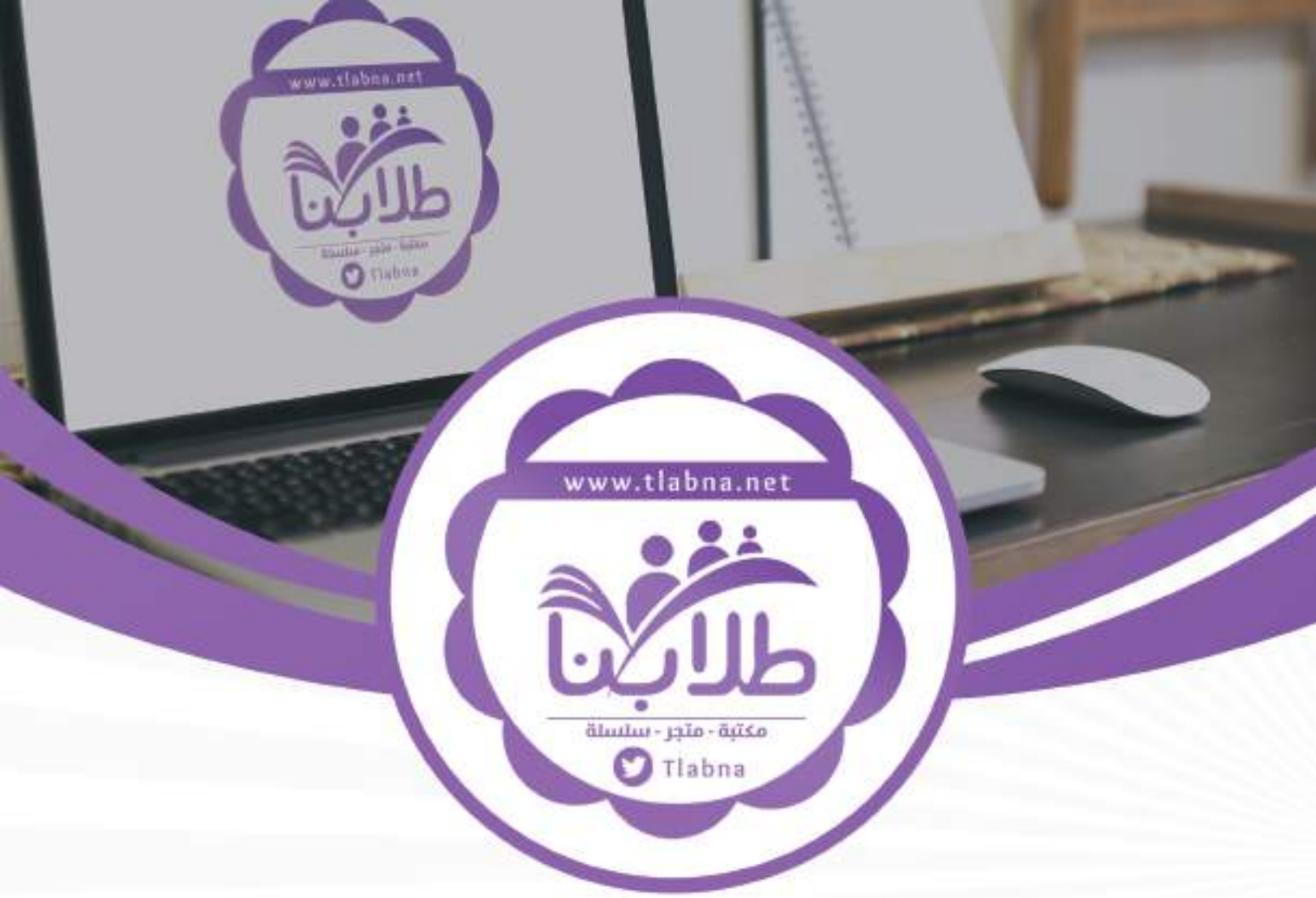

تم تحميل ملف المادة من مكتبة طلابنا
زورونا على الموقع

www.tlabna.net

مكتبه طلابنا تقدم لكم كل مايحتاج المعلم والمعلمه والطلبه , الطبعات الجديده للكتب والحلول ونماذج الاختبارات والتحاضير وشروحات الدروس بصيغة الورد والبي دي اف وكذلك عروض البوربوينت.

tlabna

www.tlabna.net

الفصل ٥

الأعداد حتى ٢٠

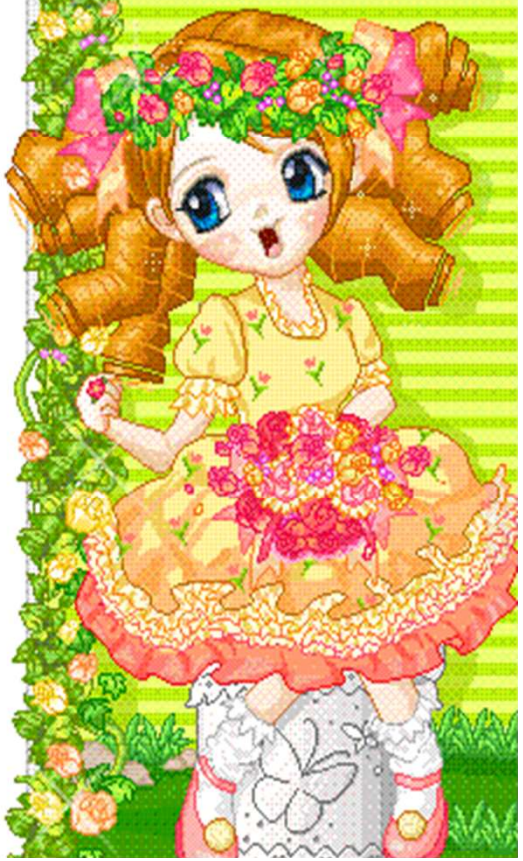

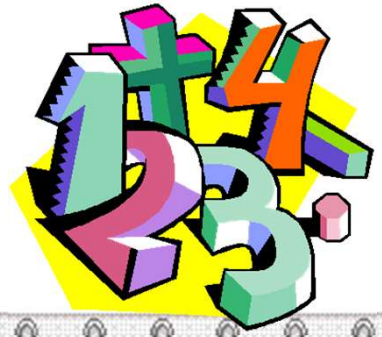

١

العددان ١١، ١٢

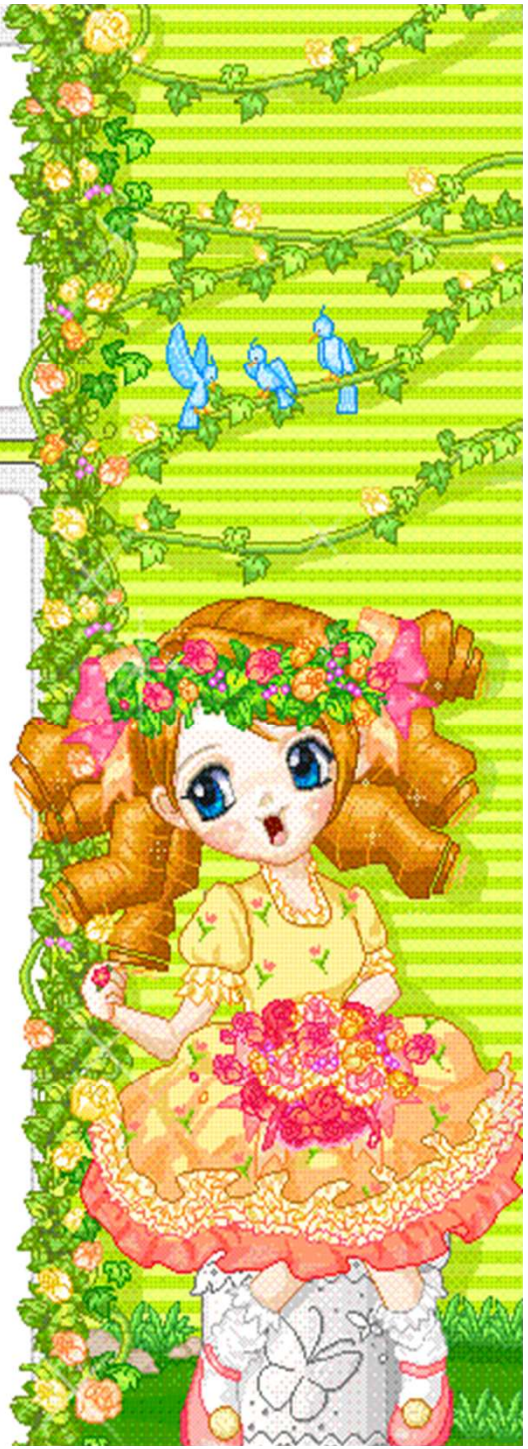

١ – ٣ يعد الطالب الأشياء، وينطق العدد، ثم يكتبه ثلاث مرات.

١

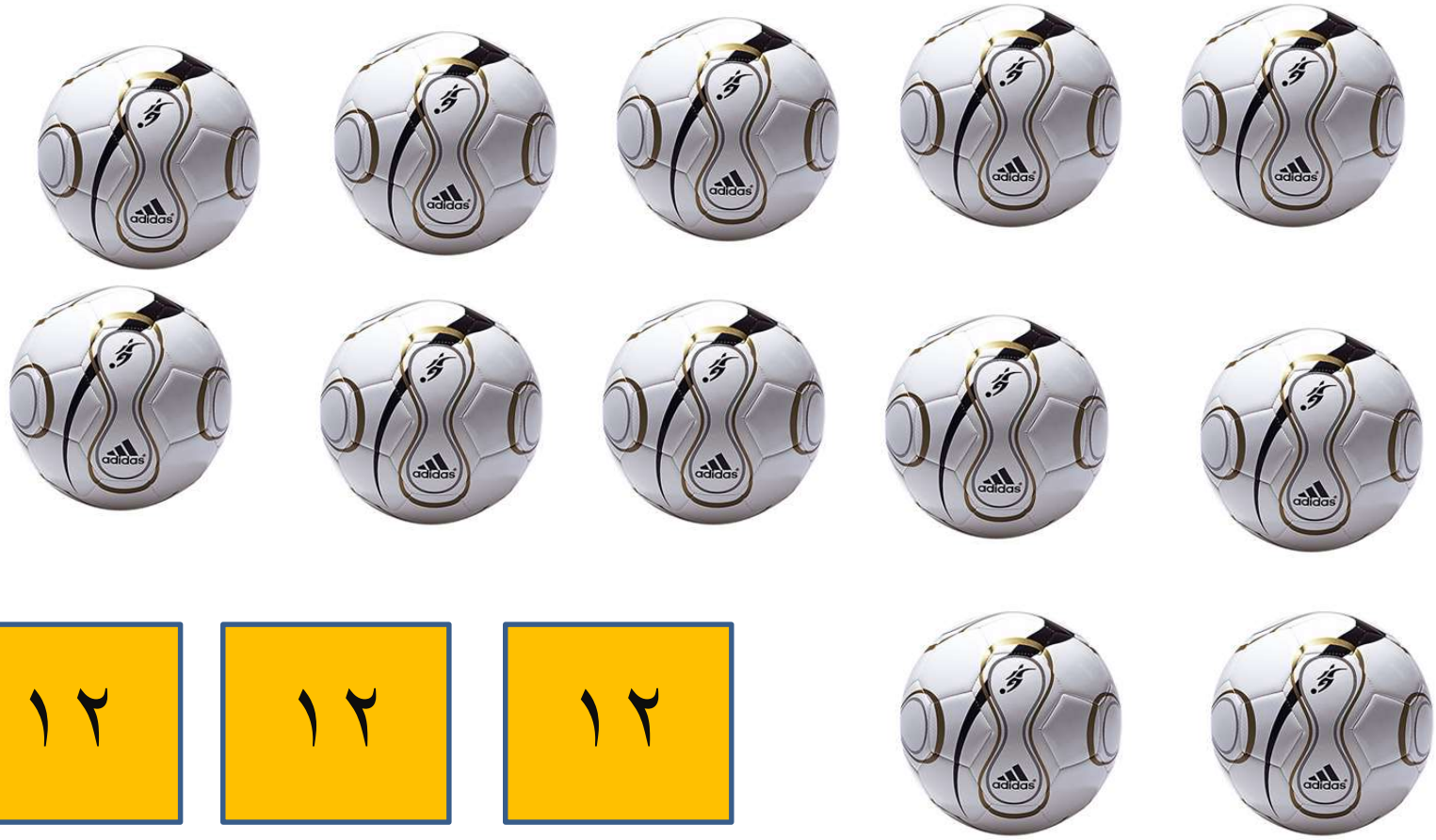

١٢ ١٢ ١٢

٢

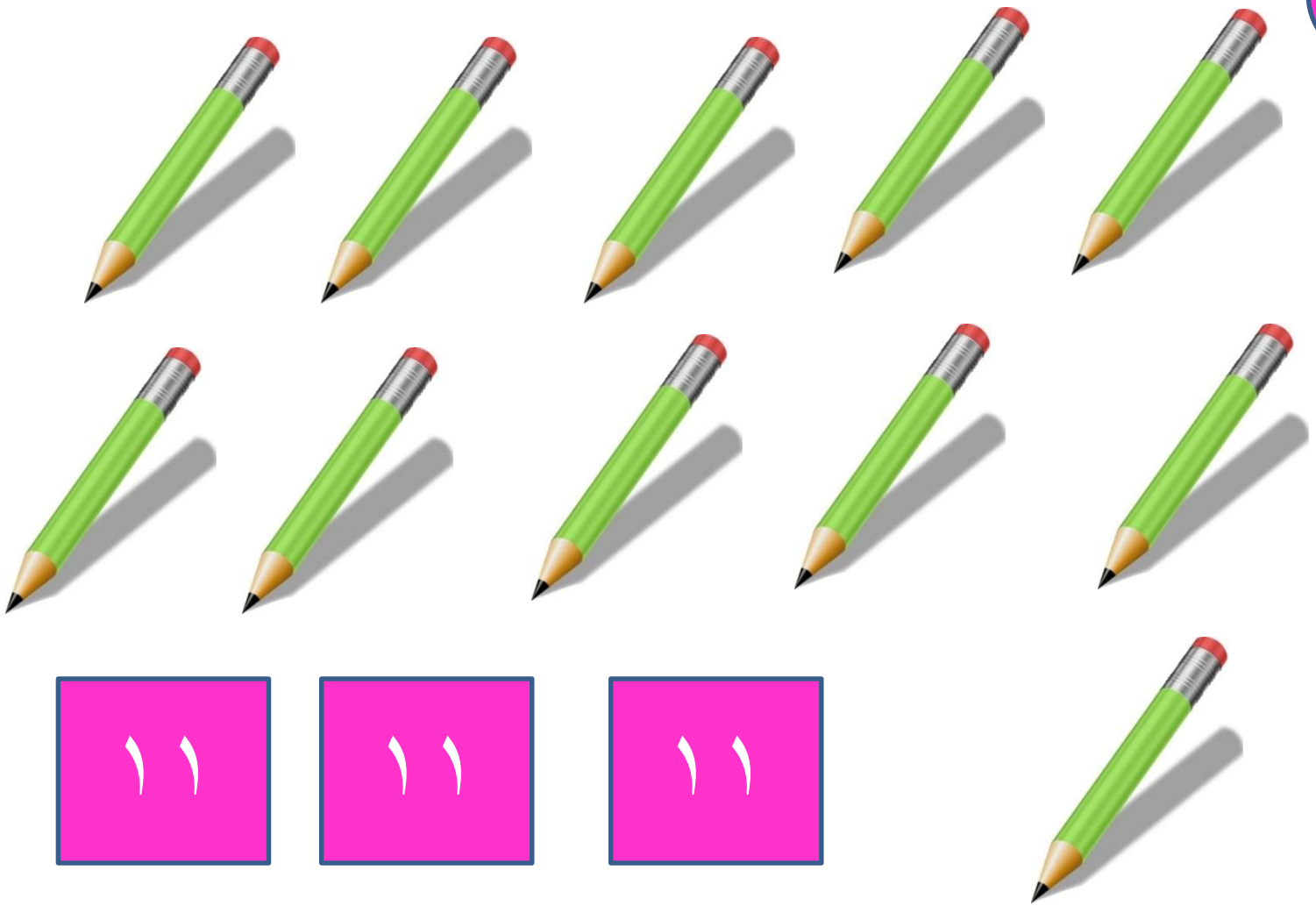

١١ ١١ ١١

٣ن

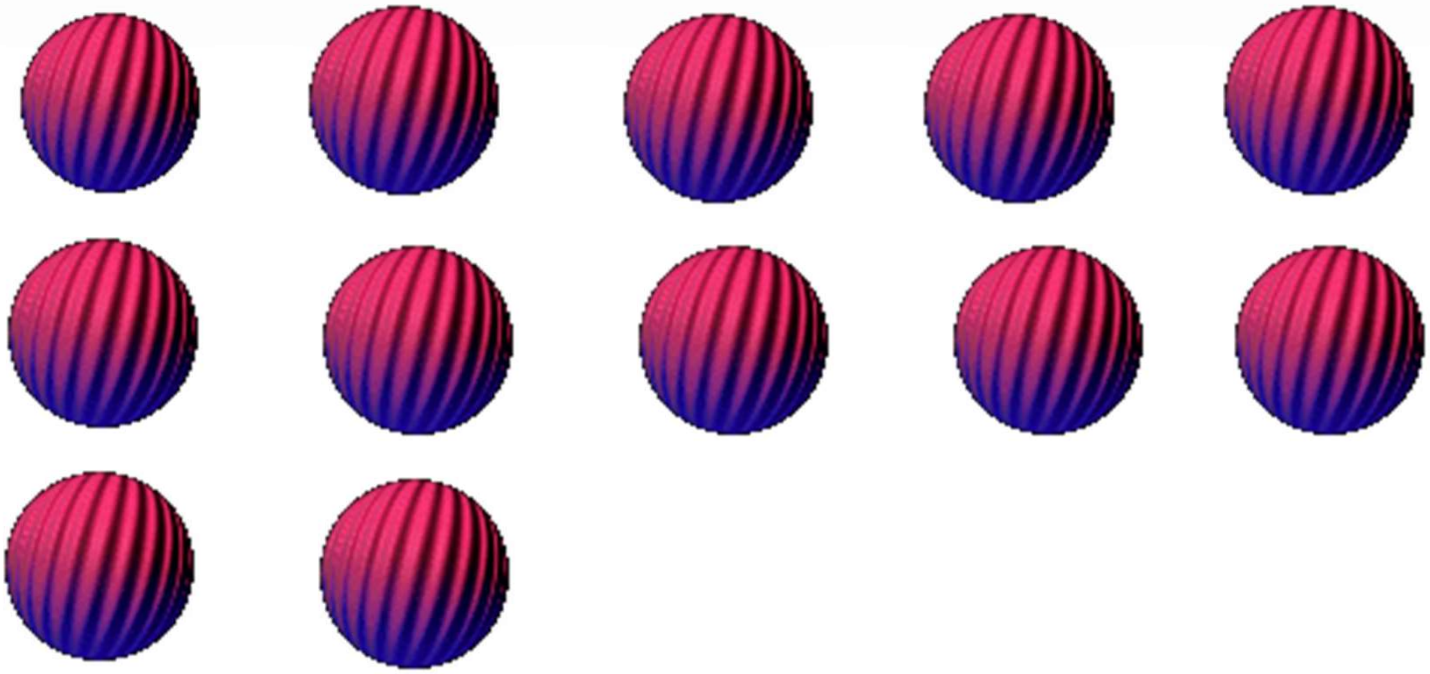

١٢ ١٢ ١٢

الفصل ٥

الأعداد حتى ٢٠

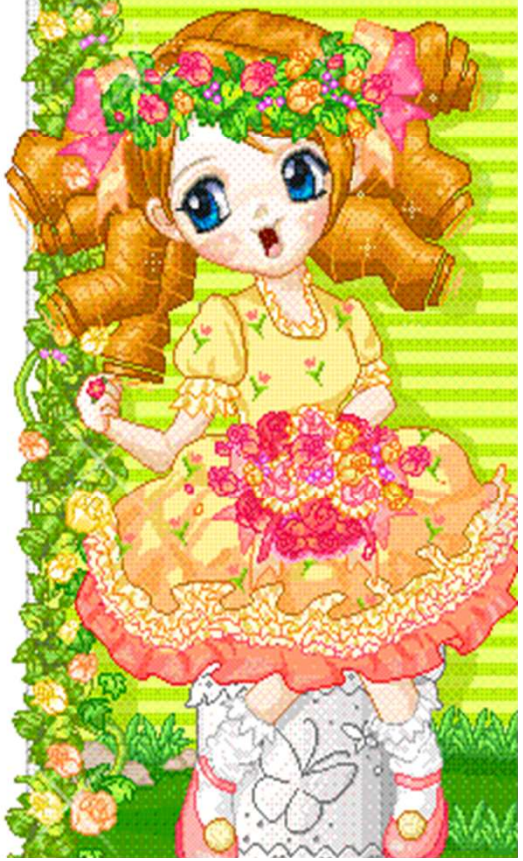

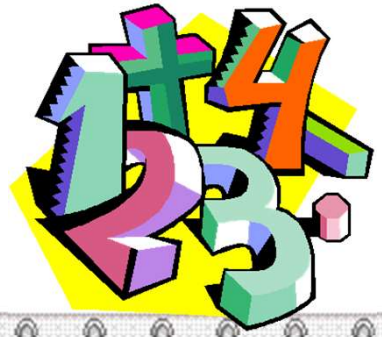

٢

الأعداد ١٣، ١٤، ١٥

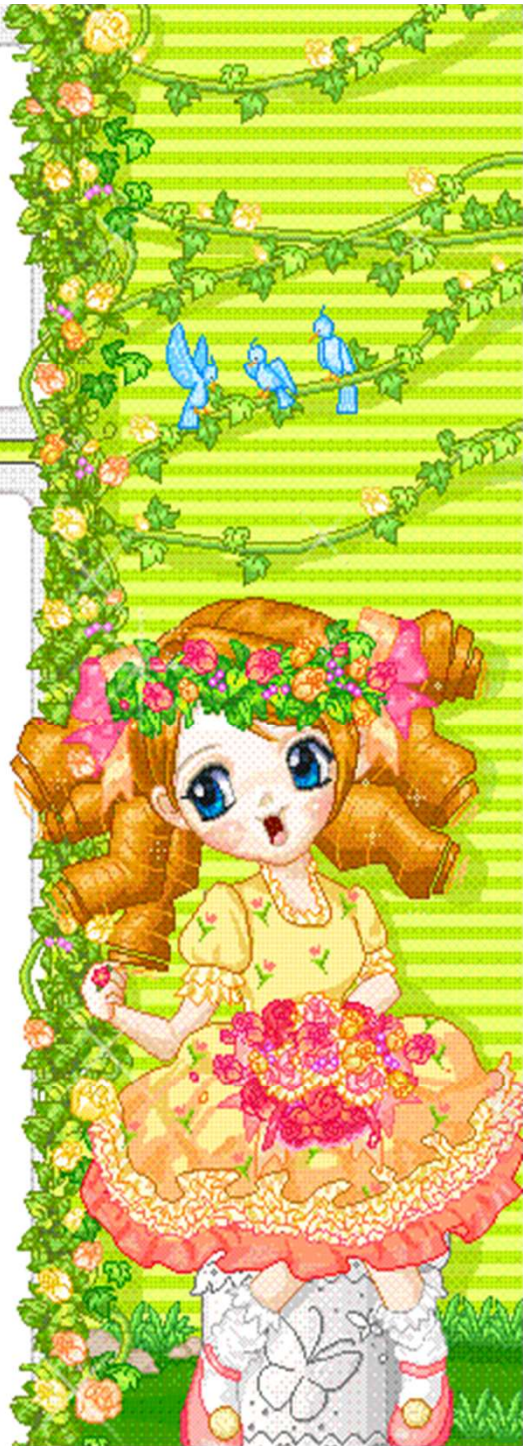

١ – ٣ يعد الطالب الأشياء، وينطق العدد، ثم يكتبه ثلاث مرات.

١

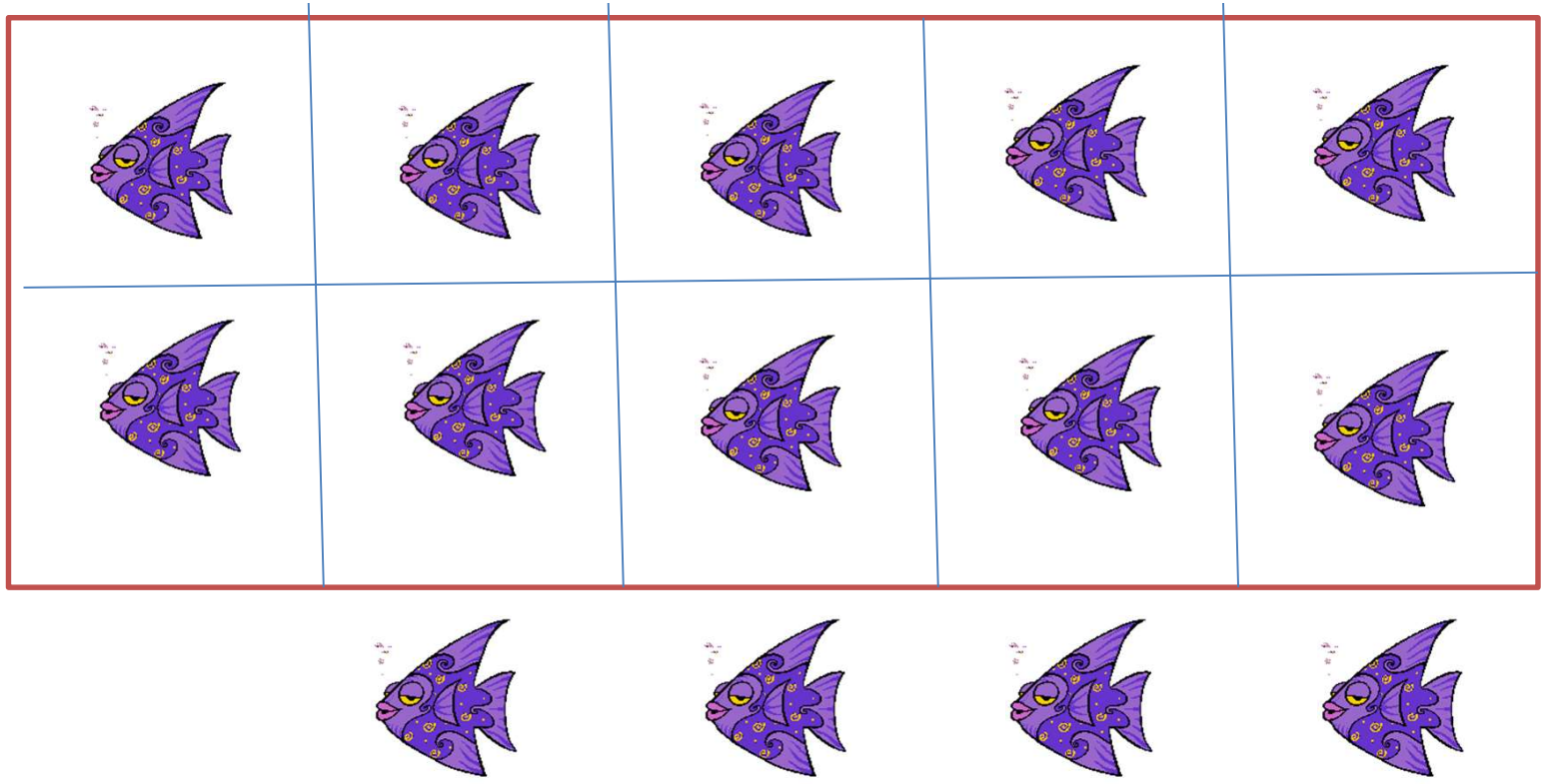

١٤ ١٤ ١٤

٢

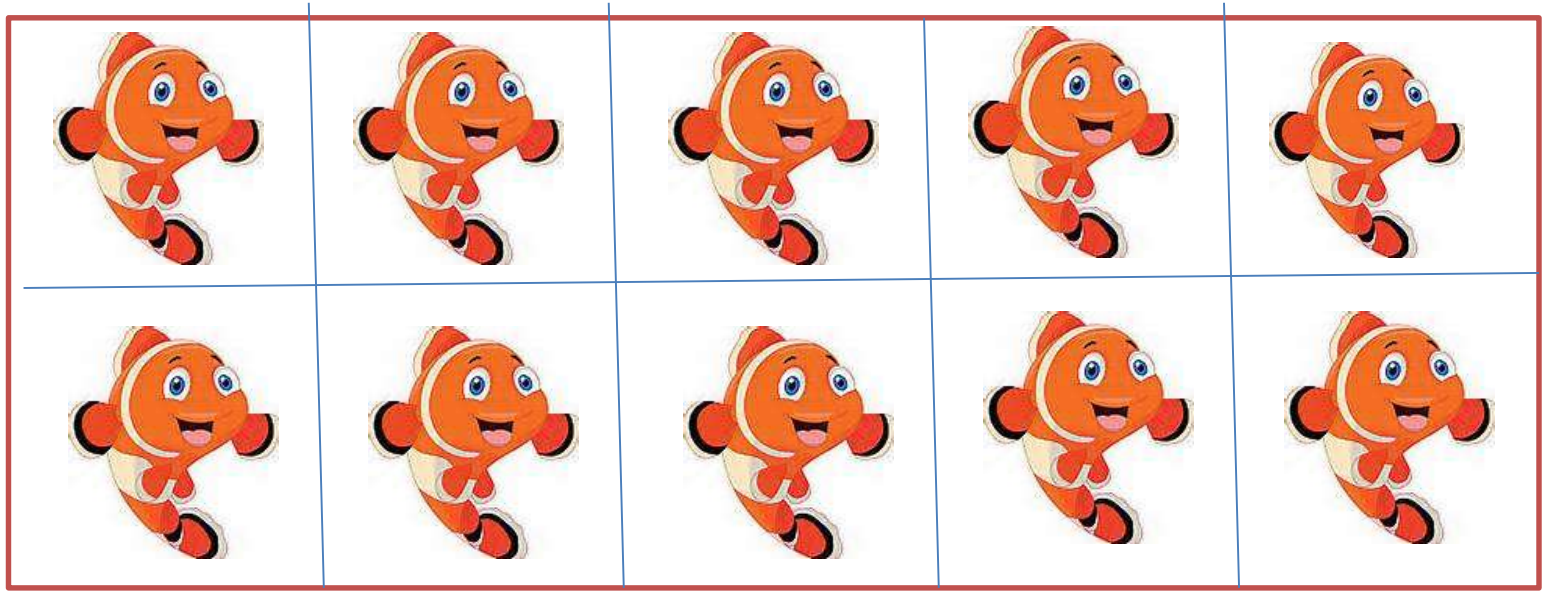

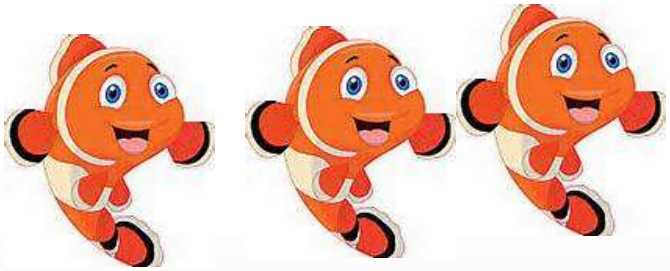

١٣ ١٣ ١٣

٣

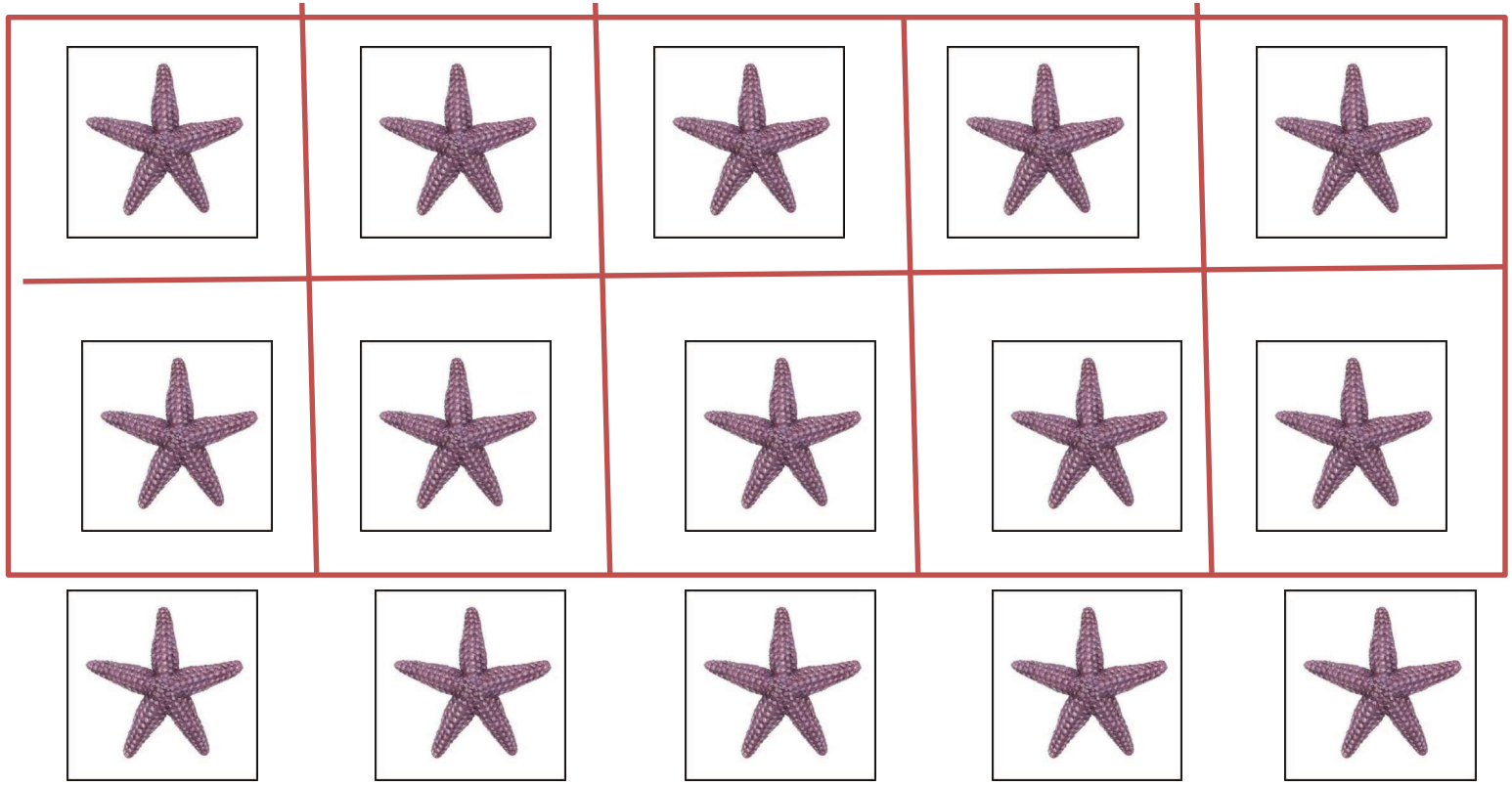

١٥ ١٥ ١٥

الفصل ٥

الأعداد حتى ٢٠

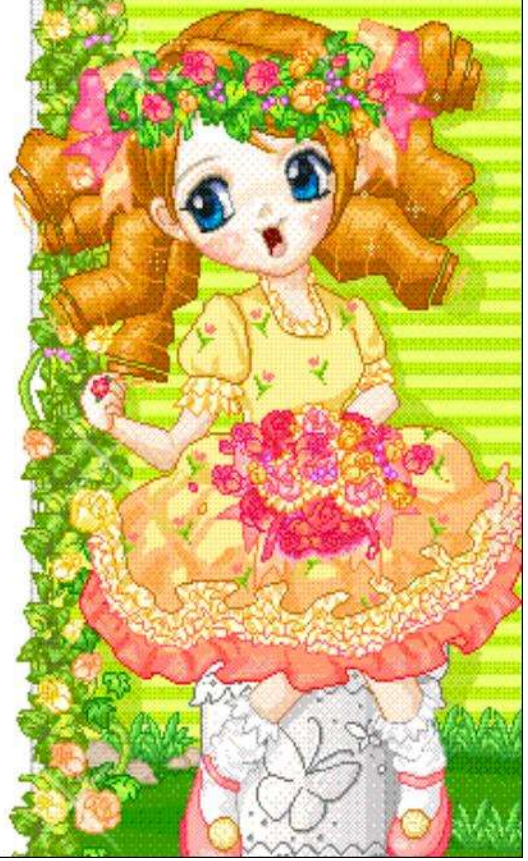

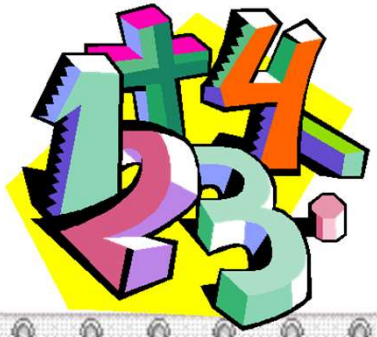

٣

العددان ١٦، ١٧

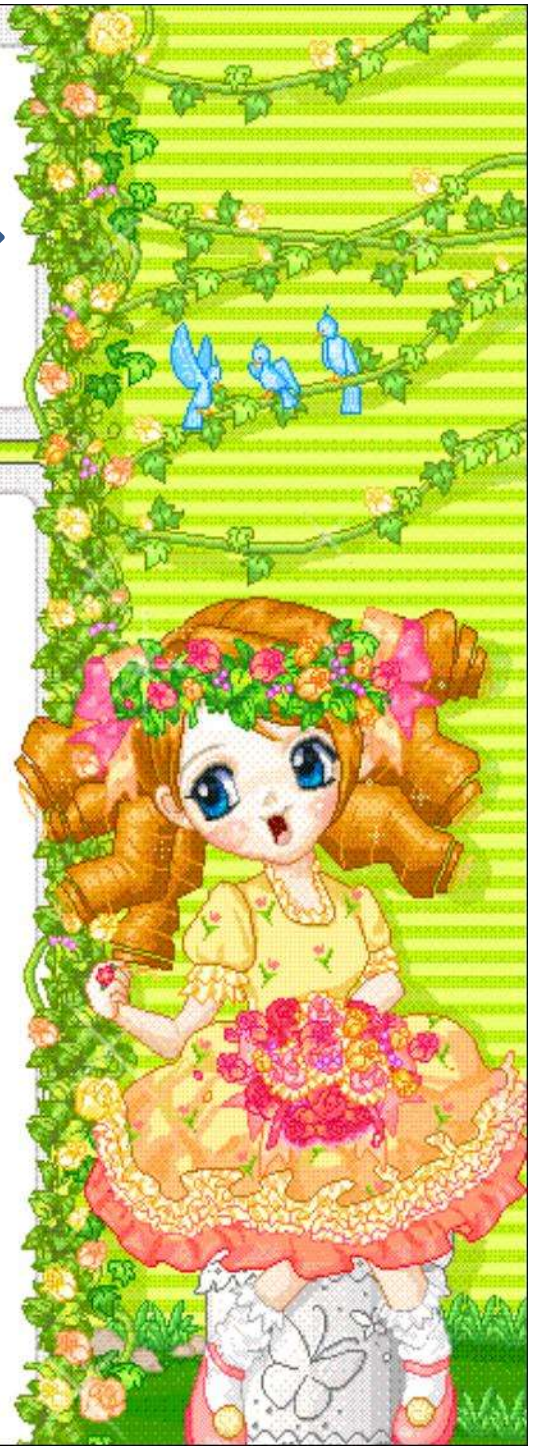

١ – ٣ يعد الطالب الأشياء، وينطق العدد، ثم يكتبه.

١

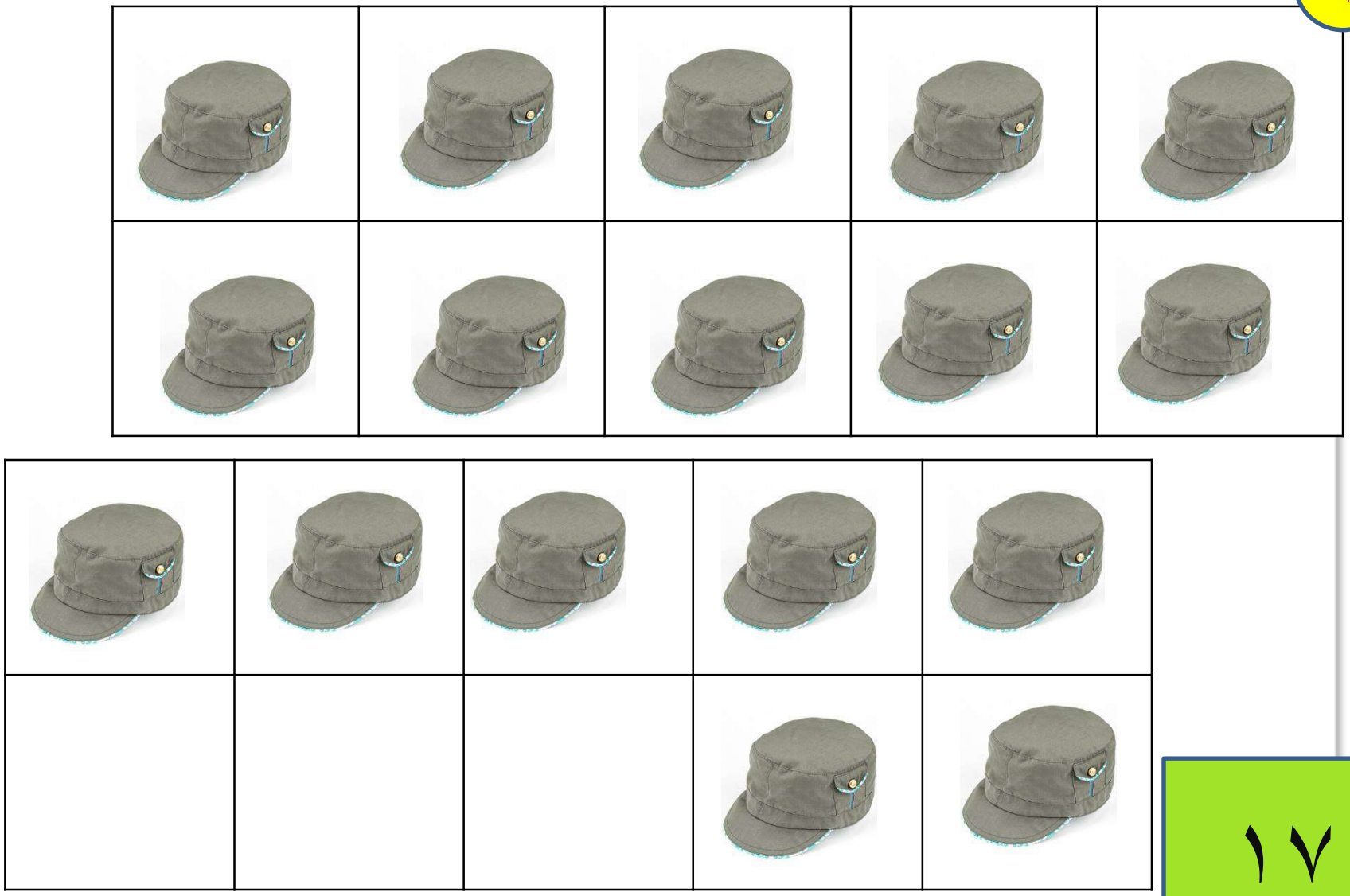

١٧

٢

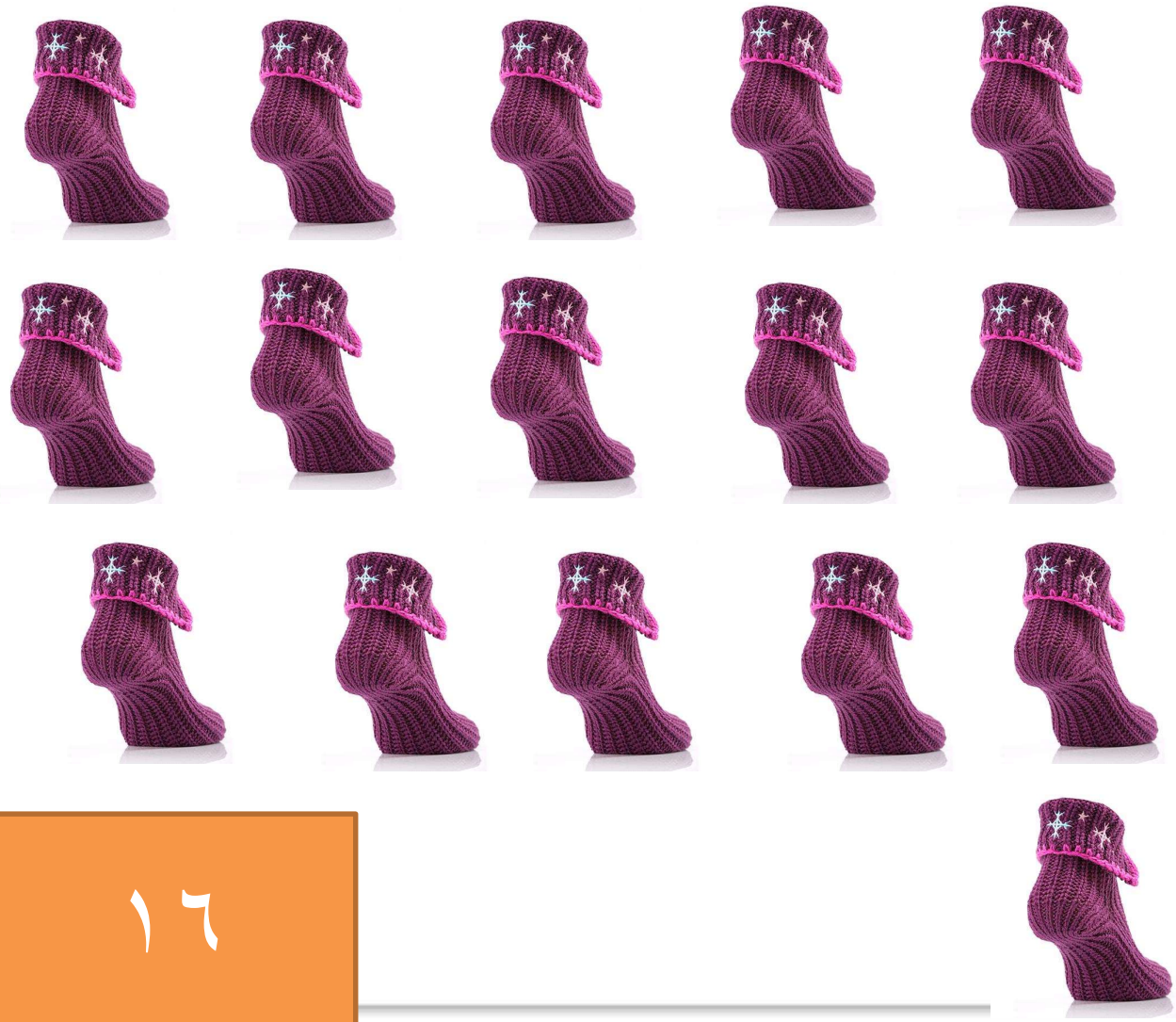

١٦

۳

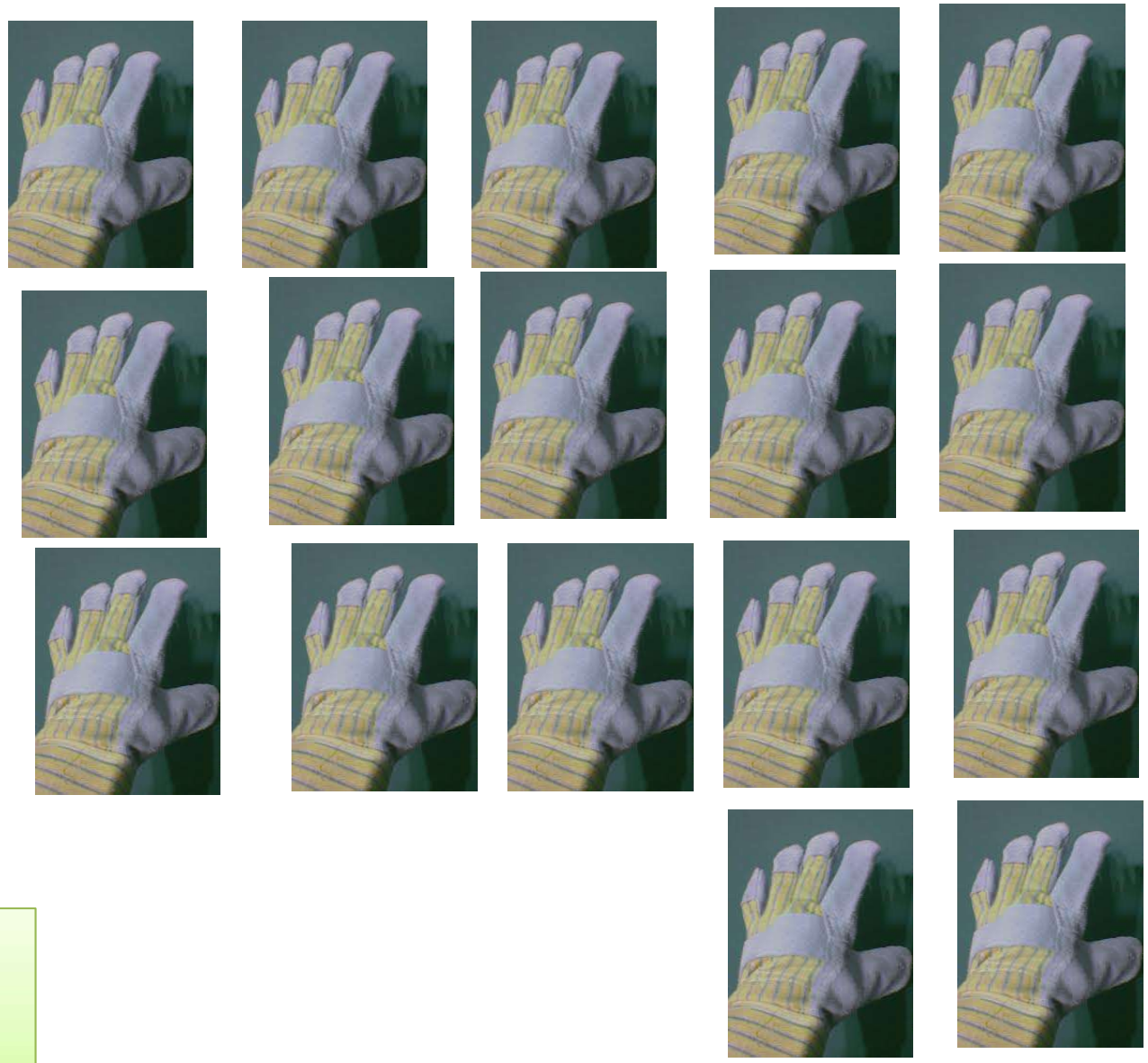

۱۷

الفصل ٥

الأعْداد حتى ٢٠

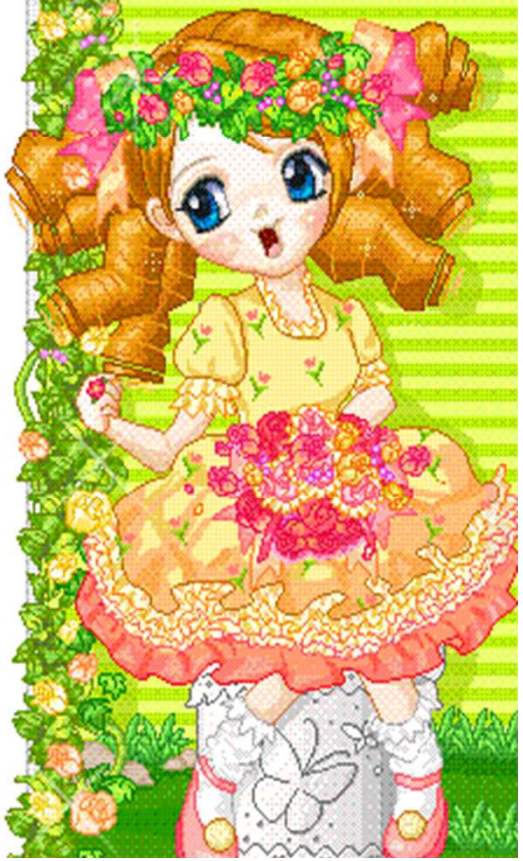

٤

أحل المسألة : أبحث عن نمط

يعد الطالب أدوات الرسم، ويكتب الأعداد، ثم يبين النمط الذي يلاحظه.

١

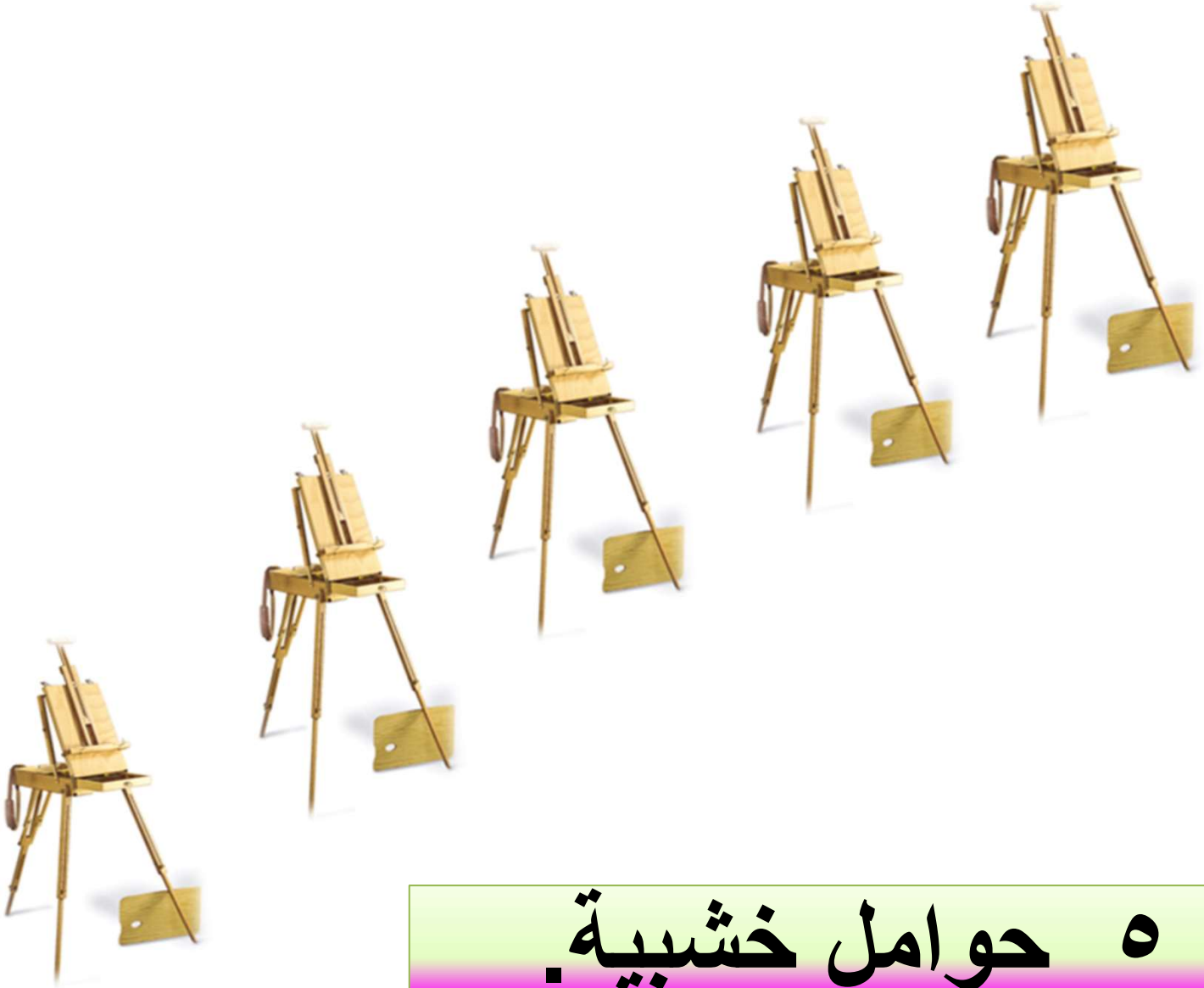

٥ حوامل خشبية.

٢

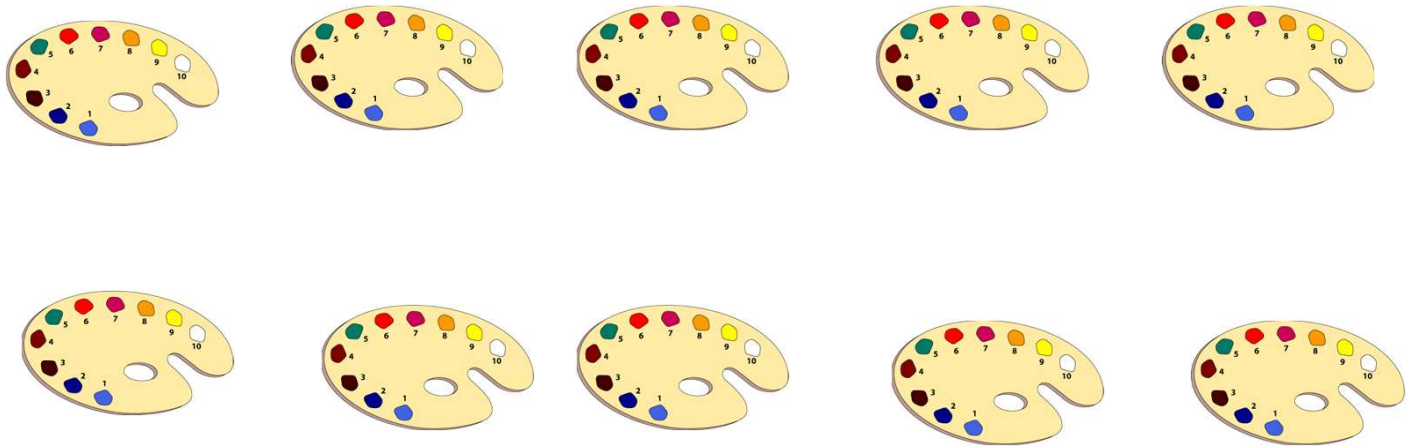

١٠ بالتة ألوان.

٣

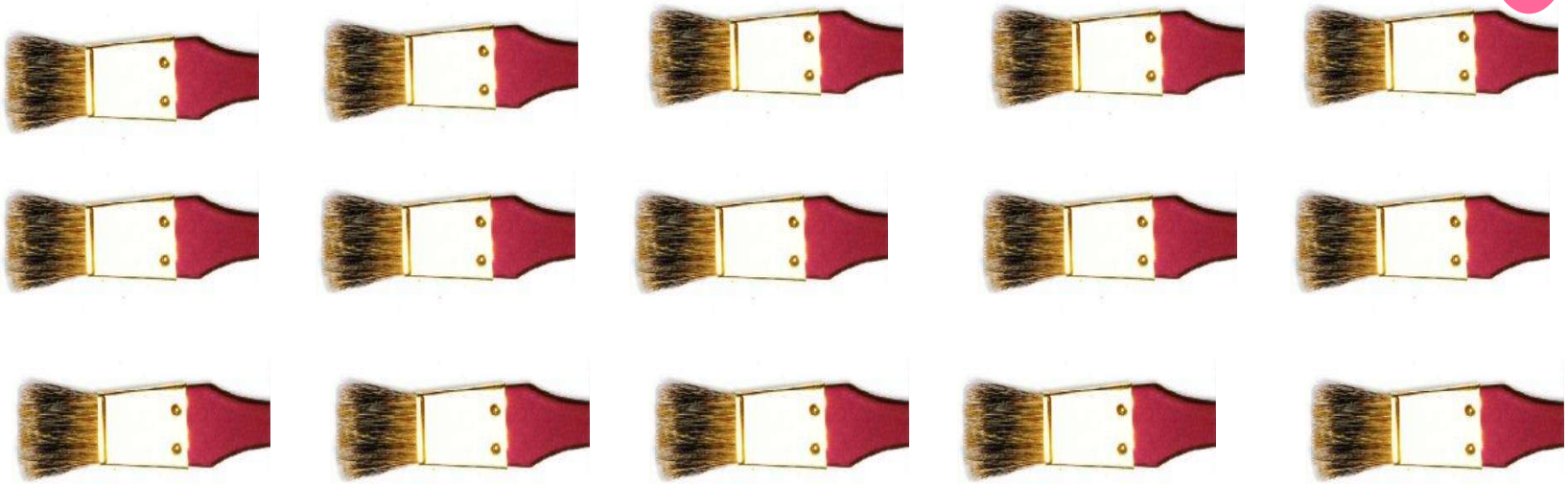

١٥ فرشاة ألوان.

يزيد النمط بمقدار ٥

الفصل ٥

الأعداد حتى ٢٠

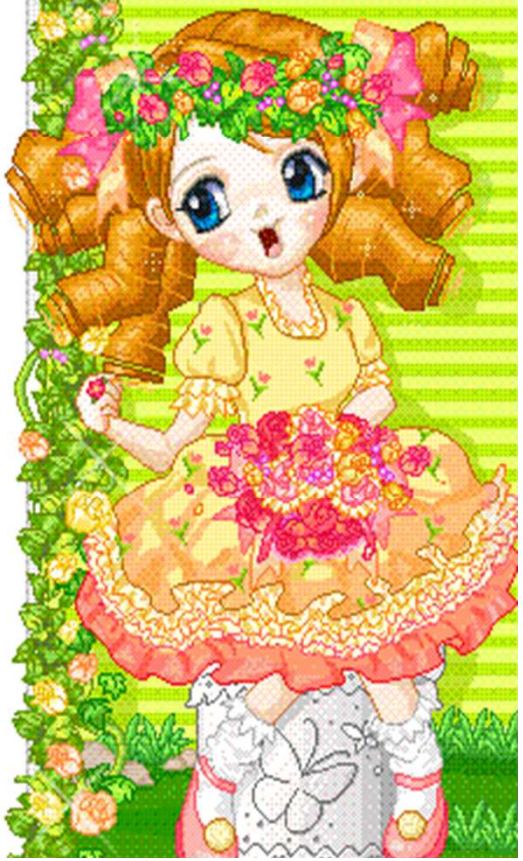

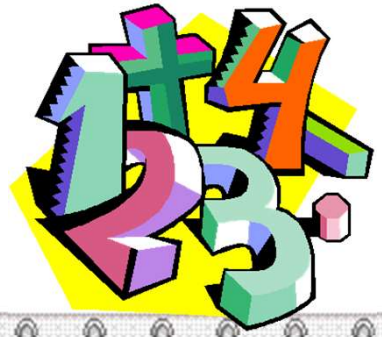

٥

الأعداد ١٨ ، ١٩ ، ٢٠

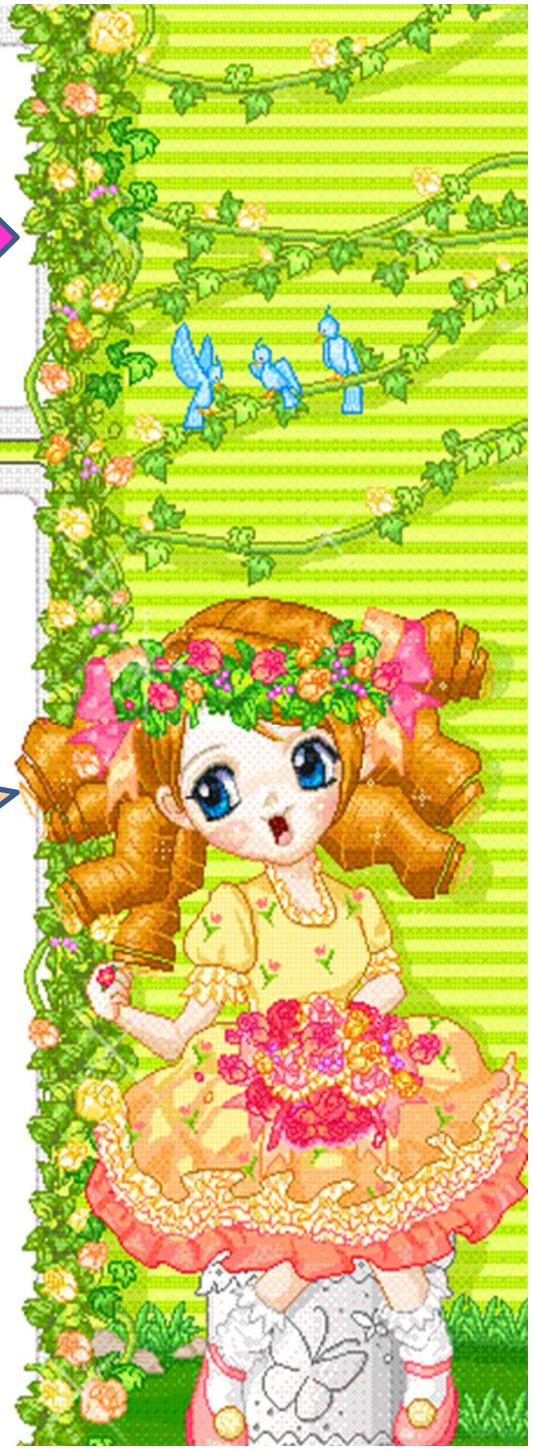

١ – ٣ يعد الطالب المخلوقات مبتدئاً بالعشرة، ثم يكتب العدد.

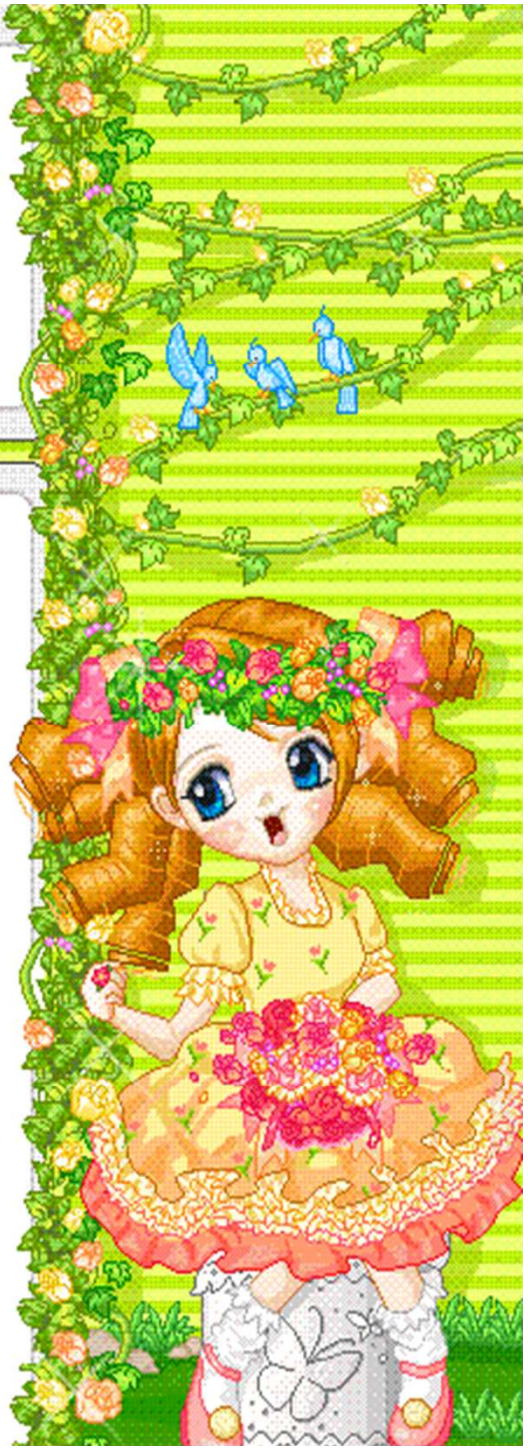

١

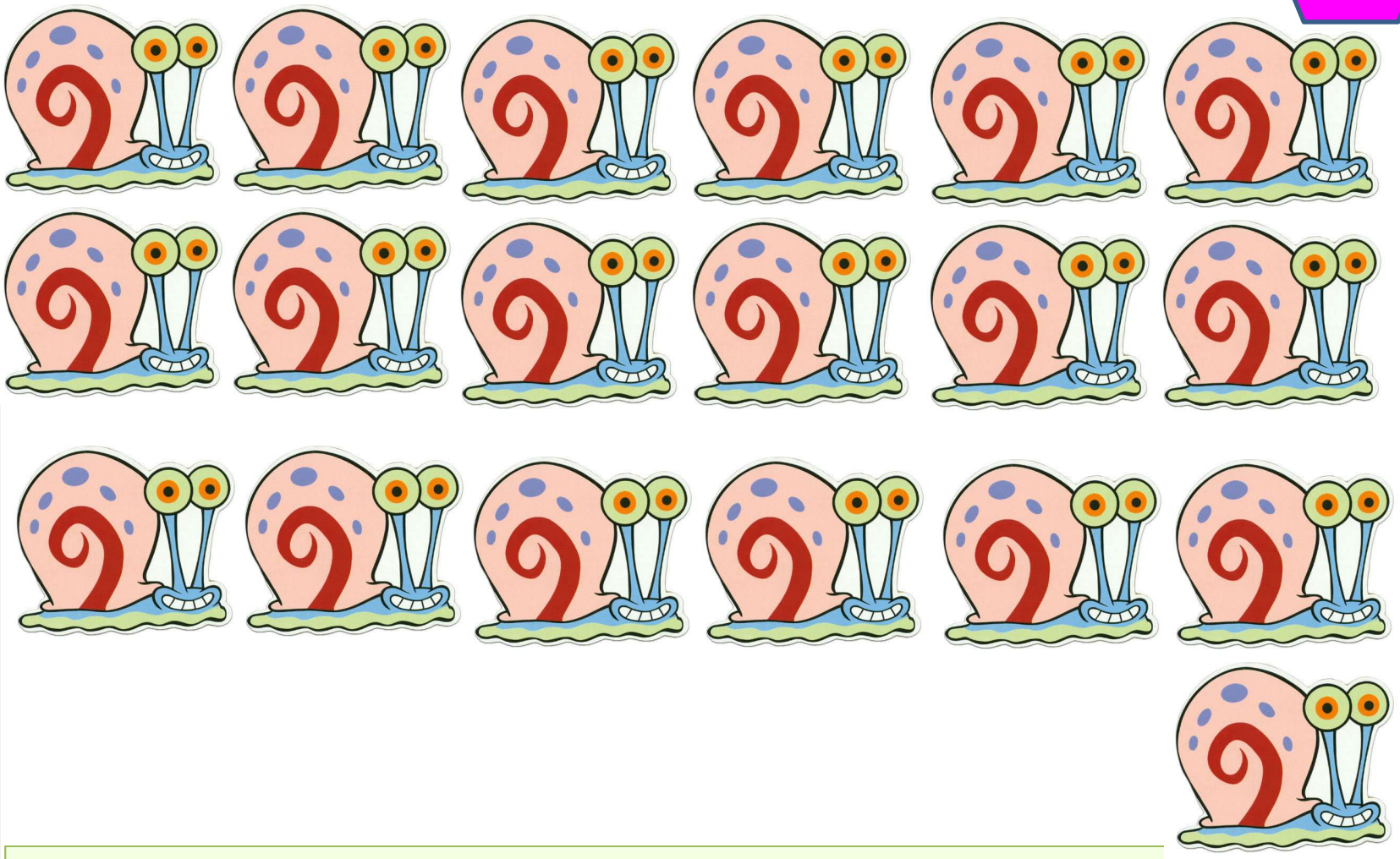

١٩

٢

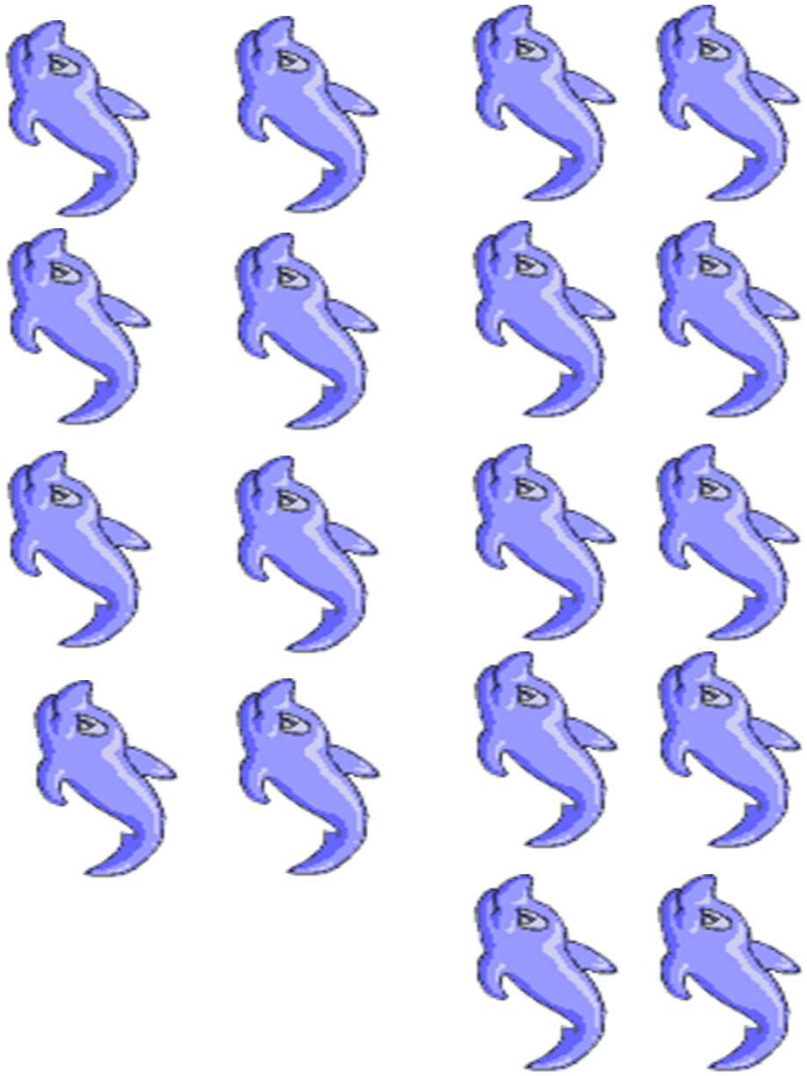

١٨

٣

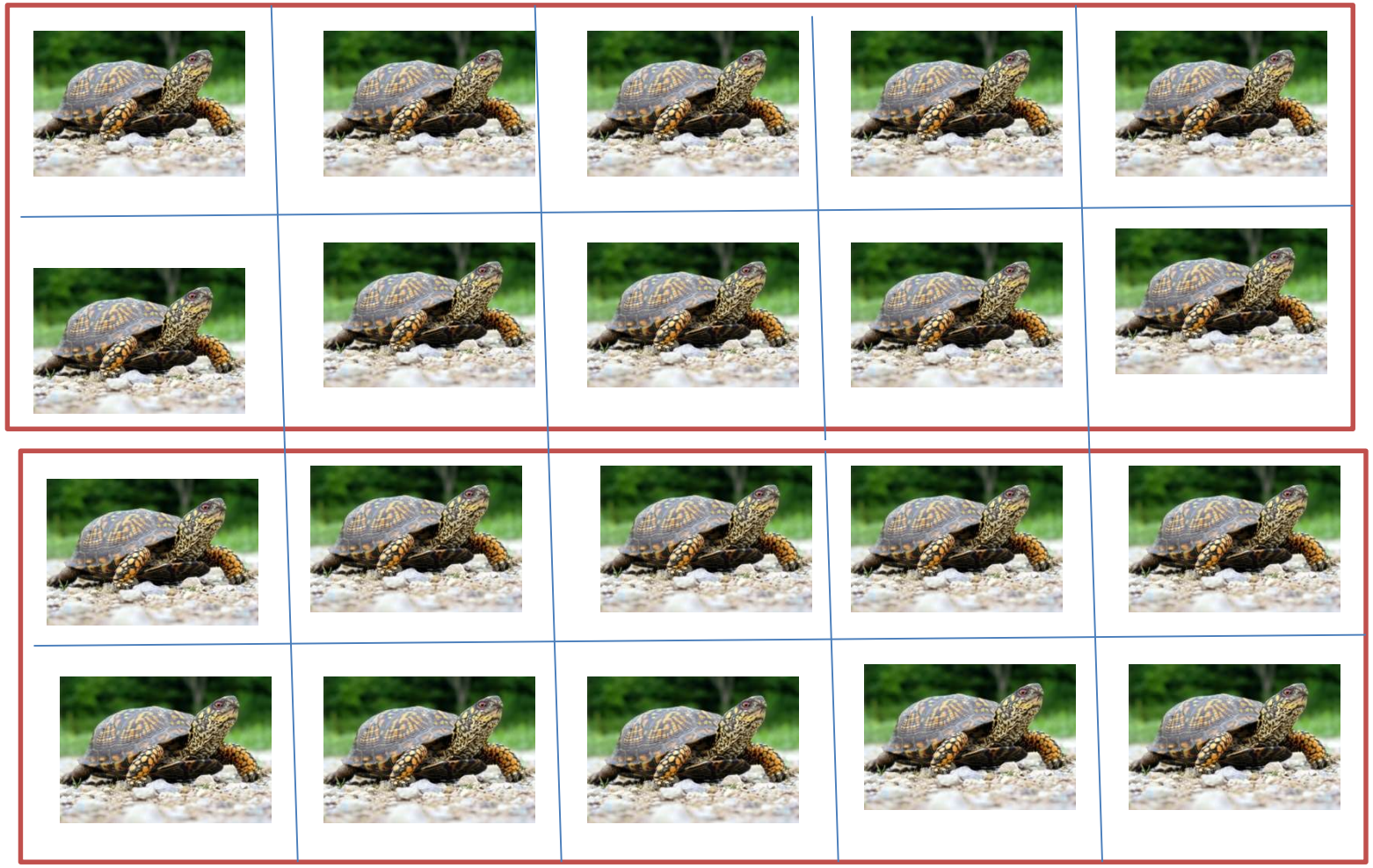

٢٠

الفصل ٥

الأعداد حتى ٢٠

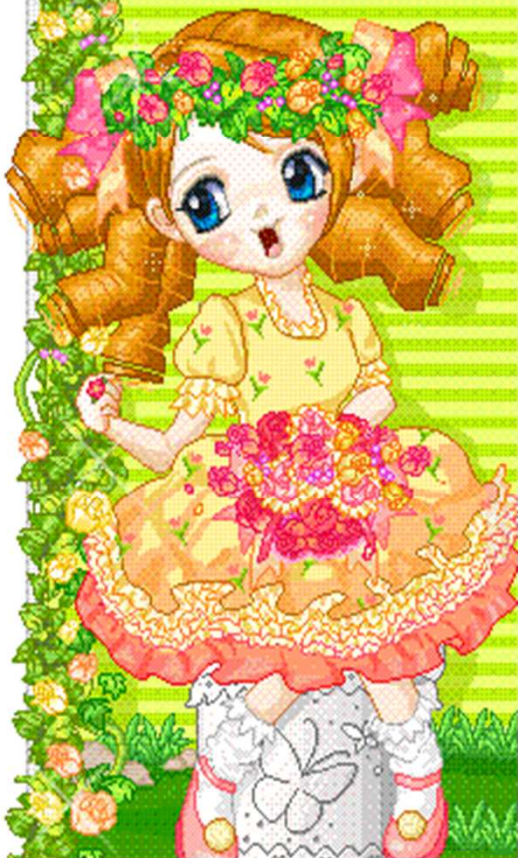

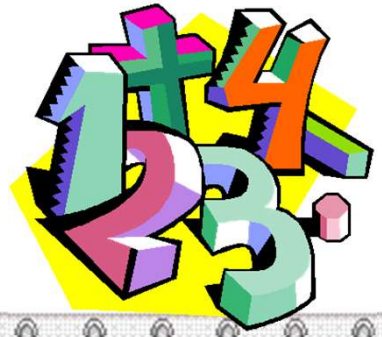

٦

مقارنة الأعداد حتى ٢٠

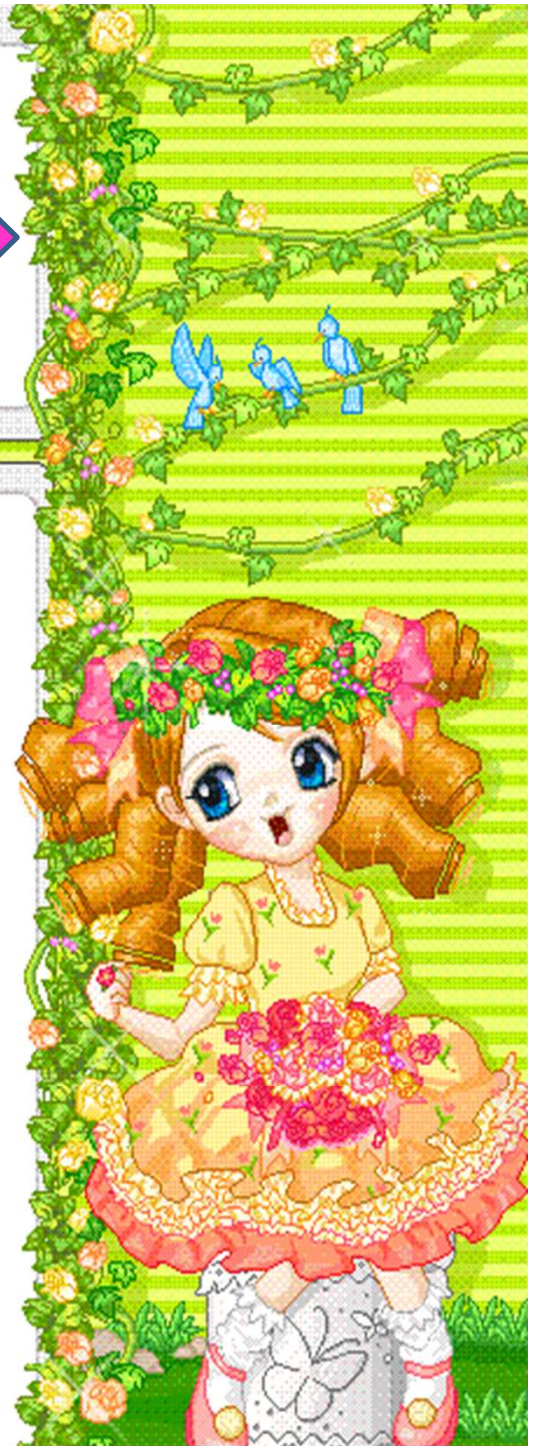

يعد الطالب الفراشات، ثم يكتب العدد.

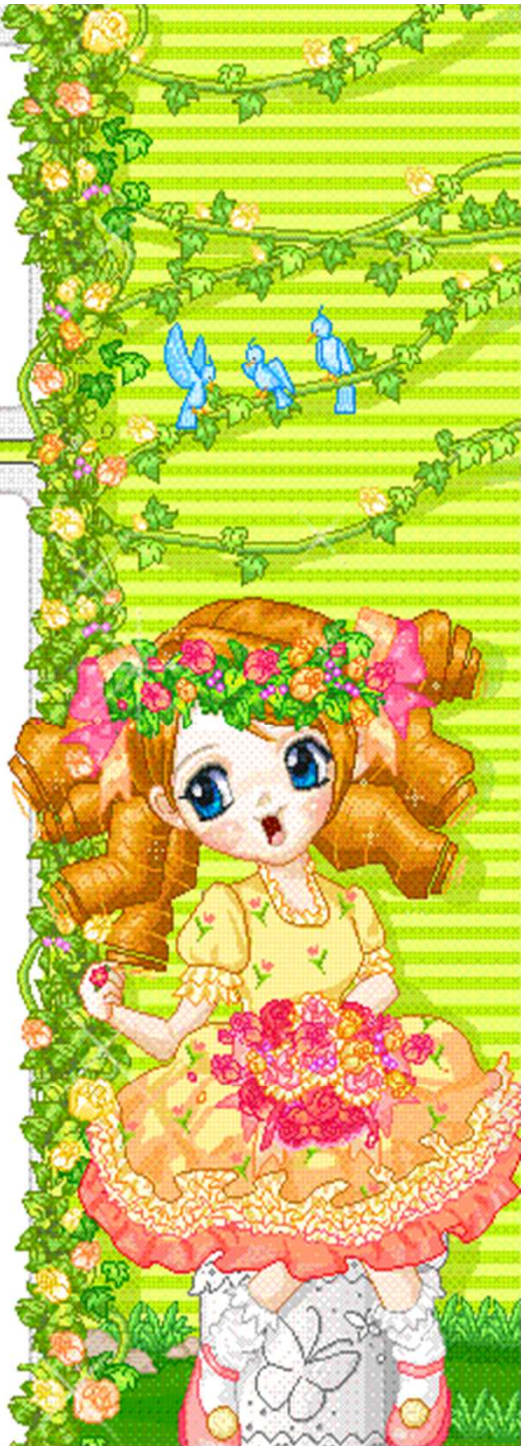

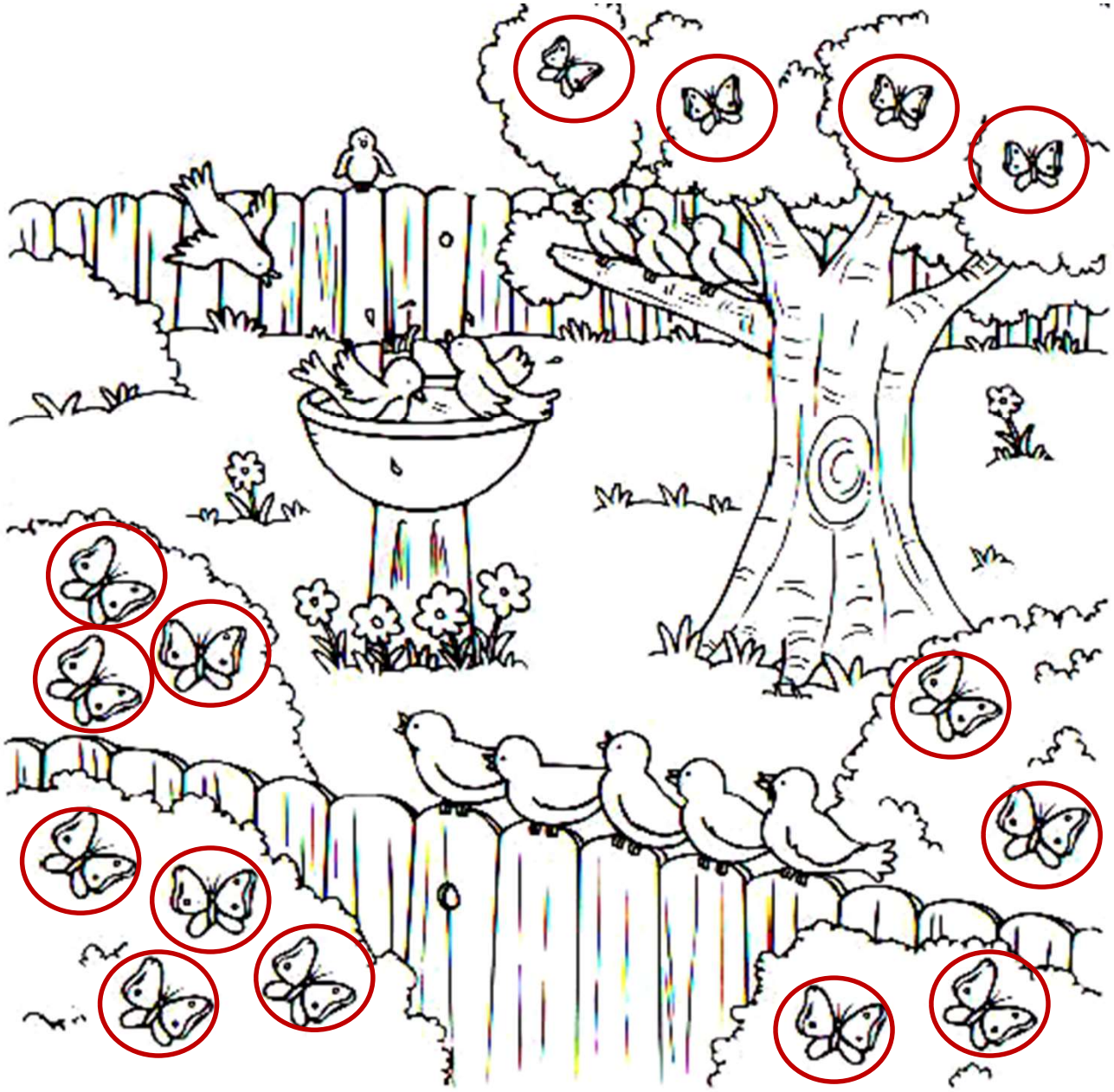

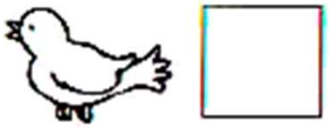

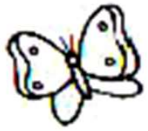

١٥

يعد الطالب الطيور، ثم يكتب العدد.

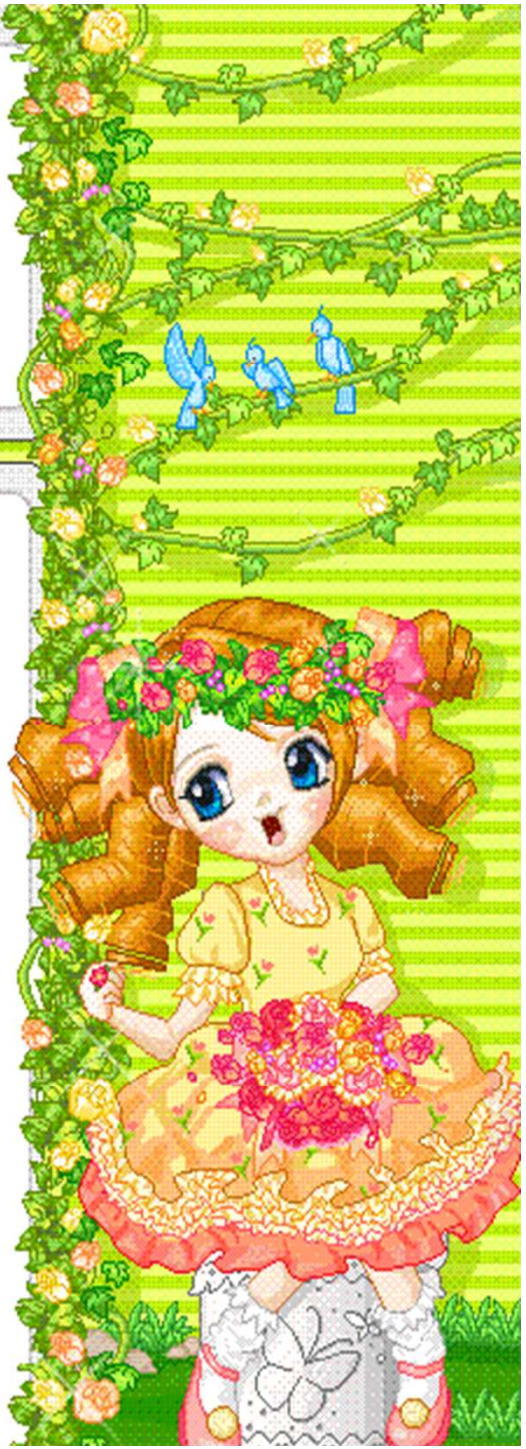

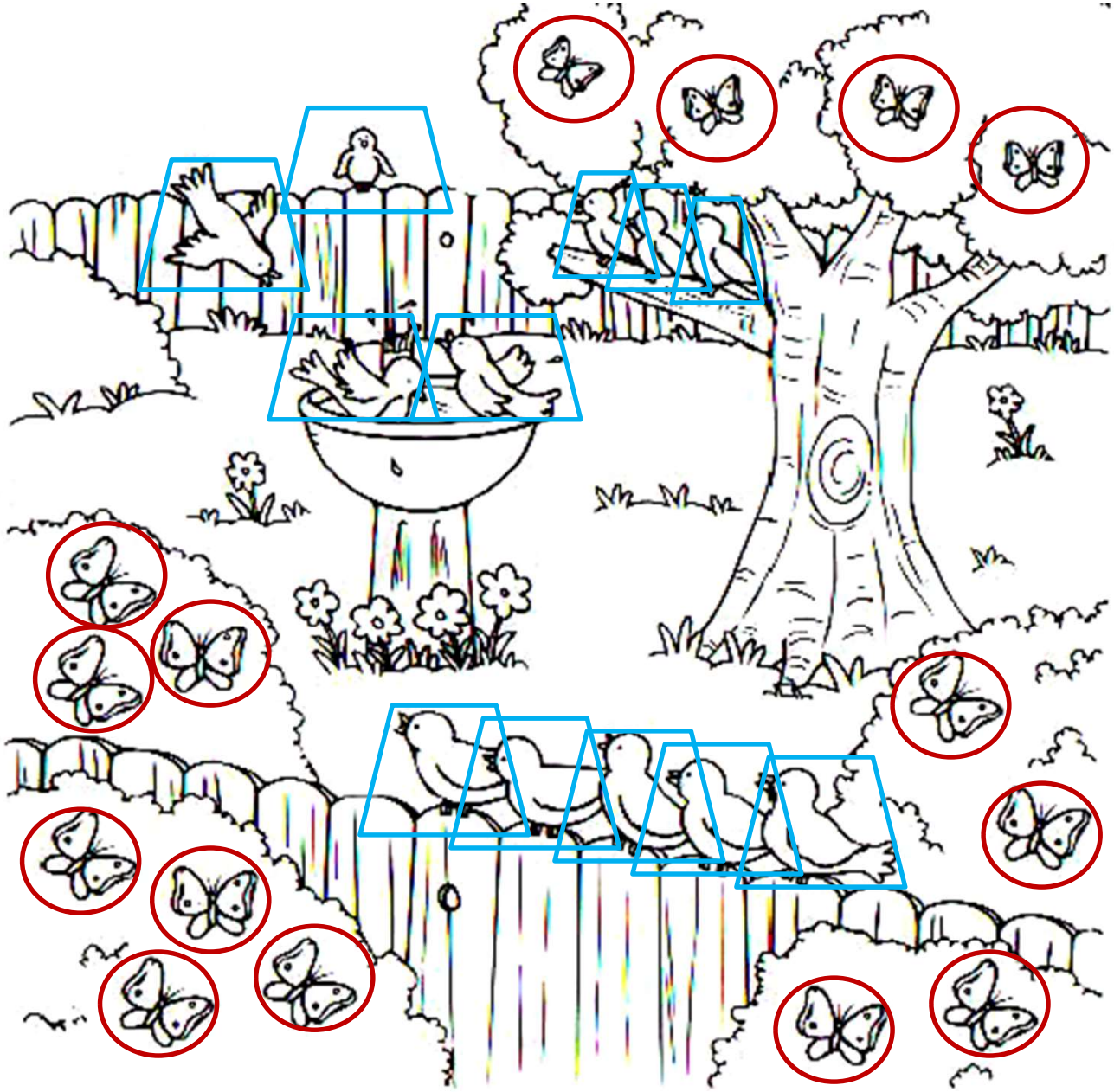

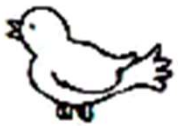

١٢

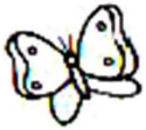

١٥

يحوط العدد الذي يمثل المجموعة الأكثر.

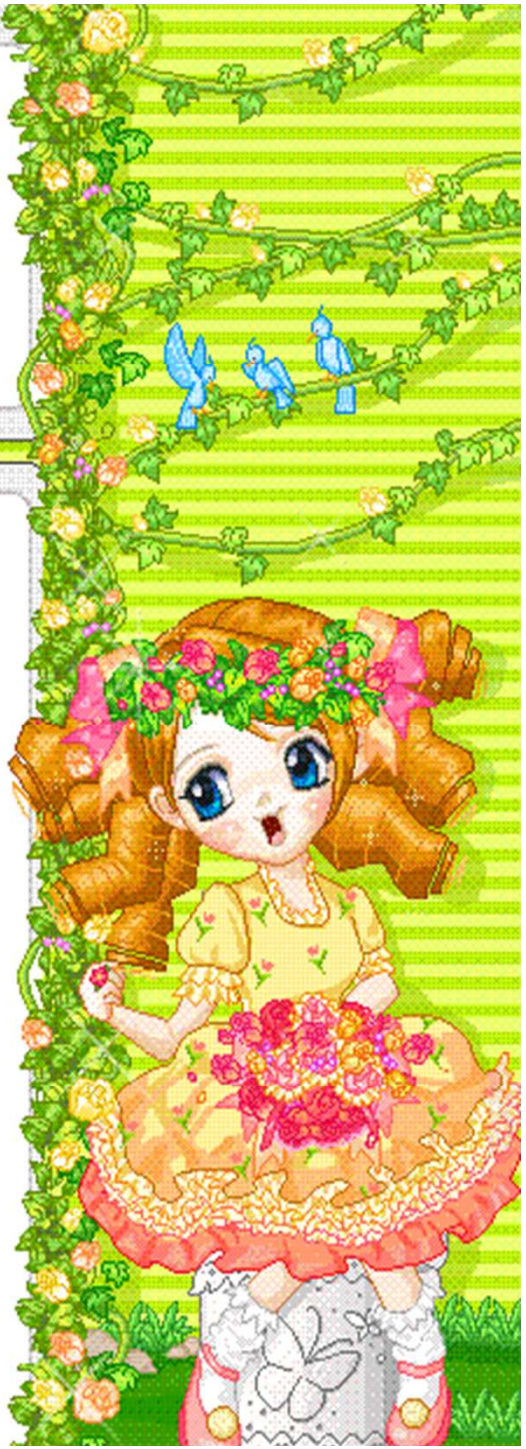

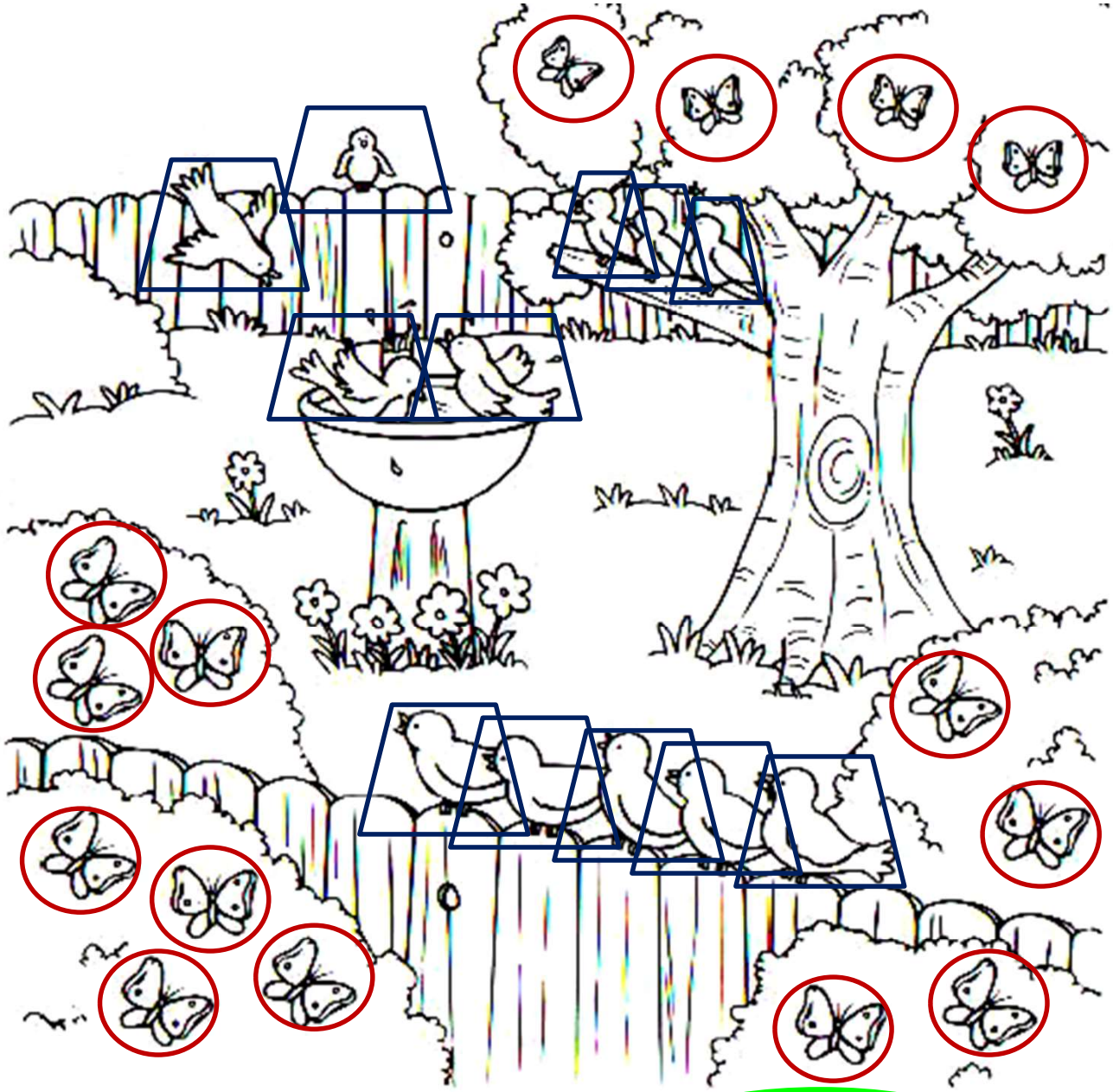

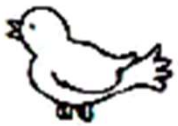

١٢

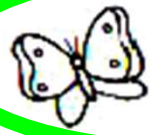

١٥

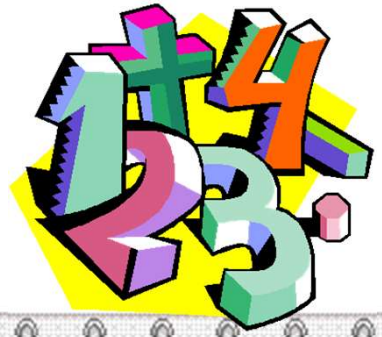

٧

ترتيب الأعداد حتى ٢٠

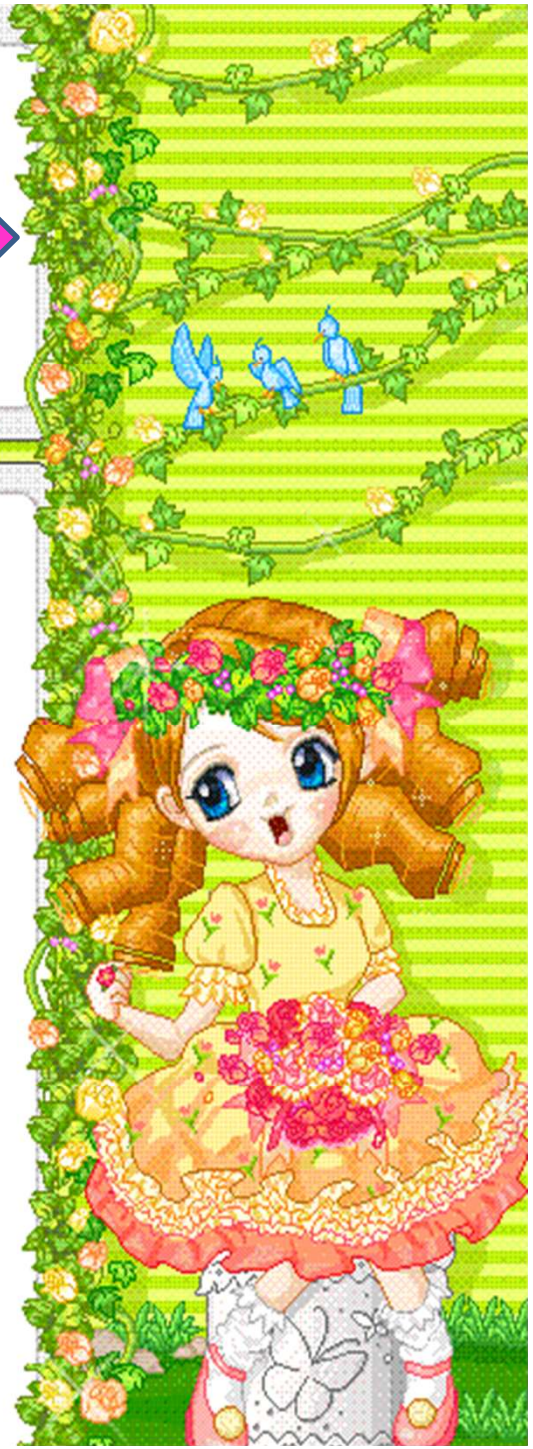

١ –

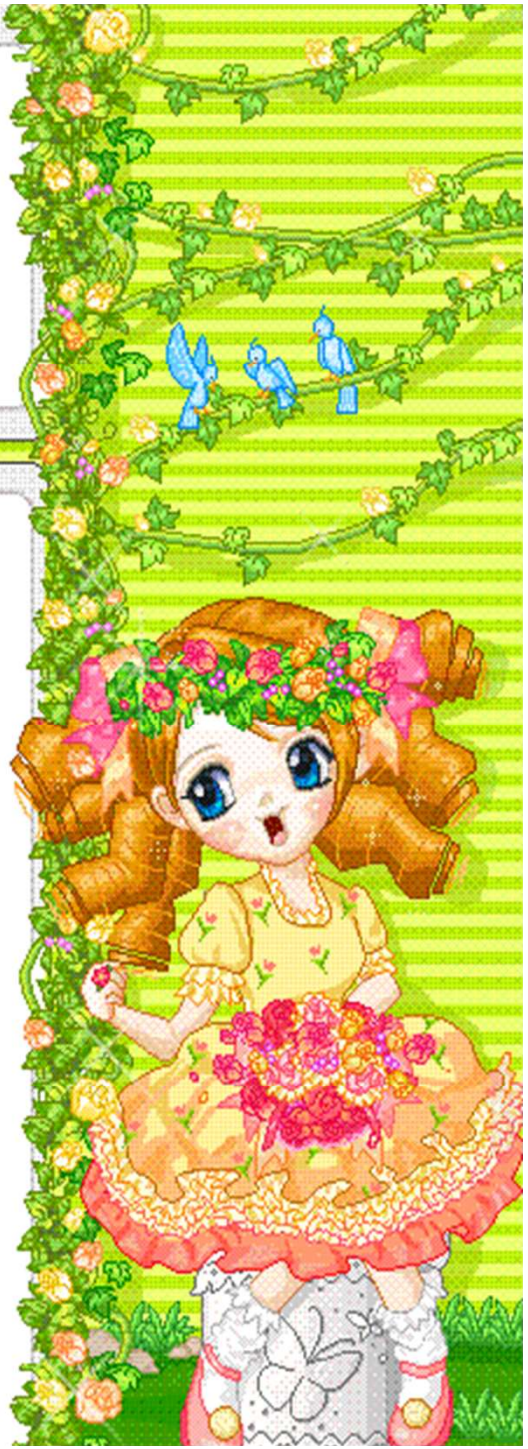

٣ يكتب الطالب العدد المغطى تحت أوراق الأشجار في الفراغ.

١

١٦ 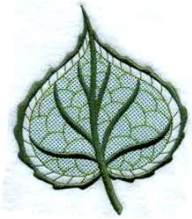 ١٨ ١٩ ٢٠

١٧

٢

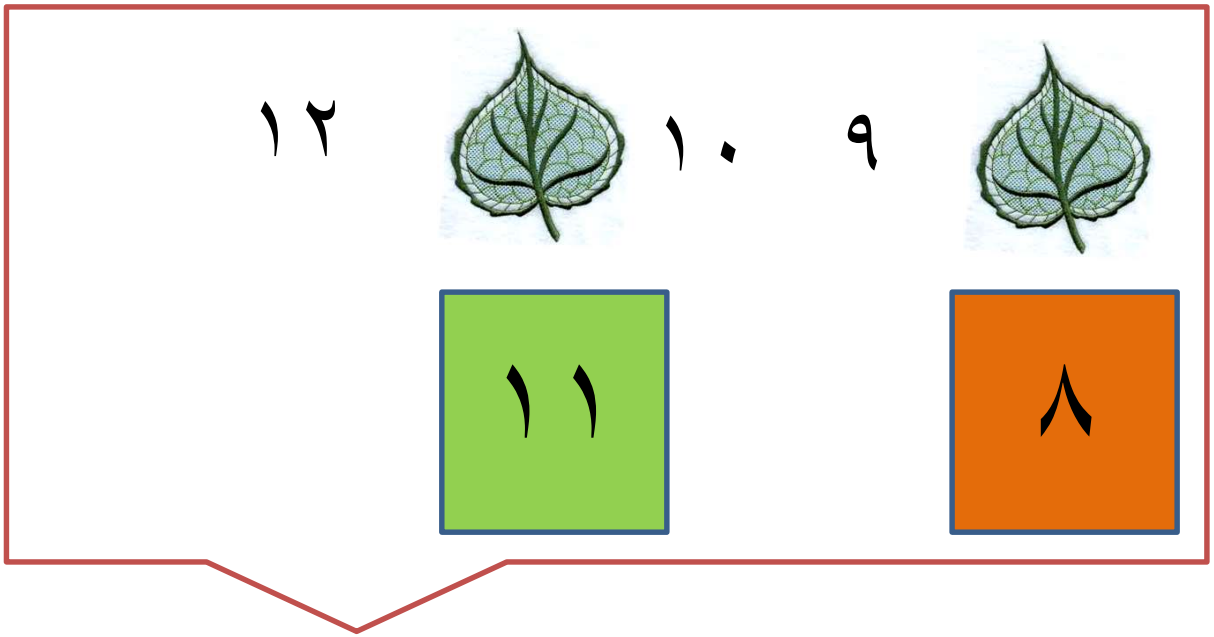

٣

١٣ ١٤

١٥ ١٦

١٧